2. Dibuixa la figura en sistema isomètric posant molta cura en la intersecció dels prismes.

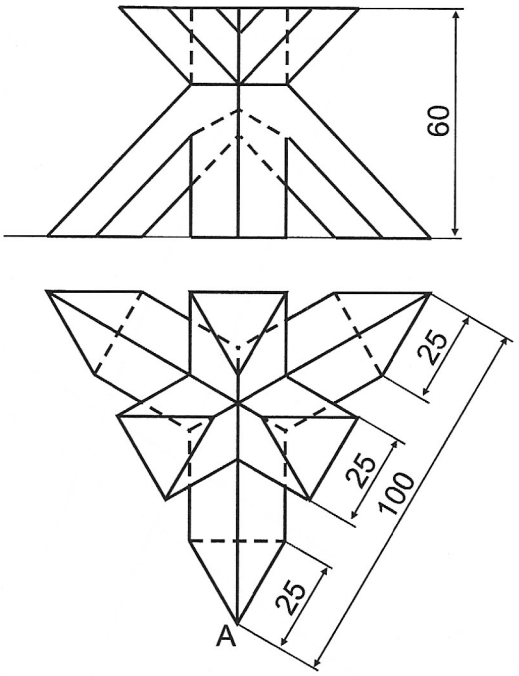

A

Nom	Curs Grup	Data
DIBUIX TÈCNIC 2 — **Tema 12 – Intersecció de cossos** **Exercicis del llibre**	Escala 1:1	Puntuació

© VICENS VIVES